FUNS STUDY　4年　算数

# ① ペントミノパズル

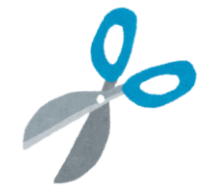

まずは、はさみを用意して１２種類のペントミノを切ってみよう。
切った１２種類のペントミノを使って長方形を完成させよう！

## ＜長方形の大きさ＞

1．たて　　１５ｃｍ × 横 ２５ｃｍ

2．たて １２．５ｃｍ × 横 ３０ｃｍ

3．たて　　１０ｃｍ × 横 ３７．５ｃｍ

4．たて　７．５ｃｍ × 横 ５０ｃｍ

**ヒント**

・実さいに紙に長方形をかいて、パズルでうめてみよう
・正方形の一辺が２．５ｃｍのペントミノが、
　長方形の中に、たて・横いくつずつ入るか考えてみよう

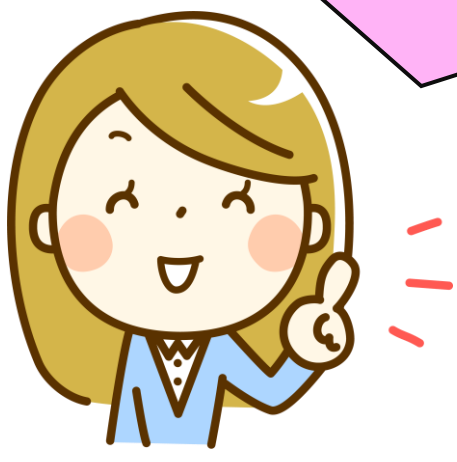

1

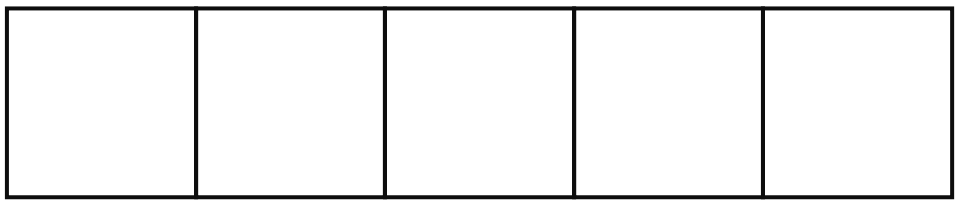

4

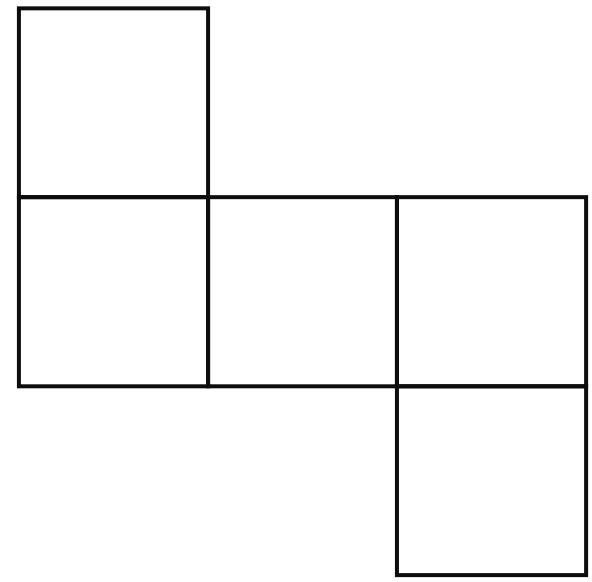

2

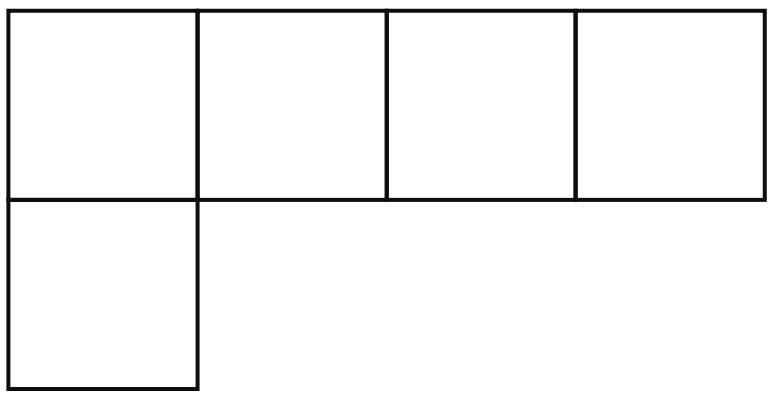

5

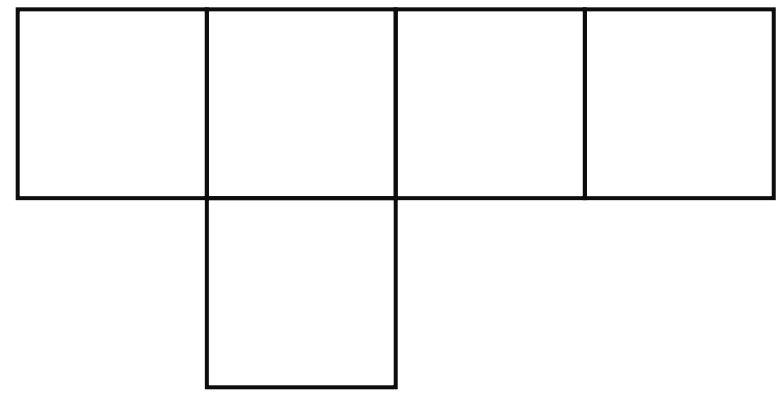

3

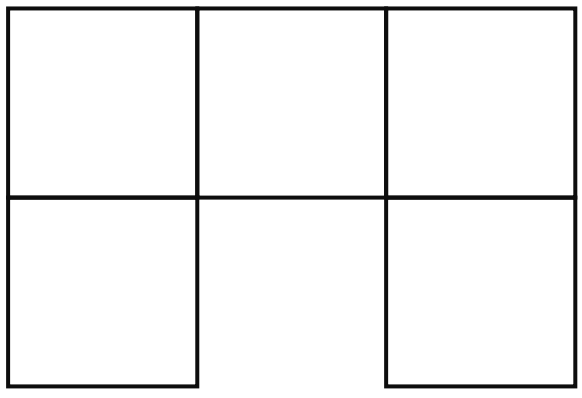

6

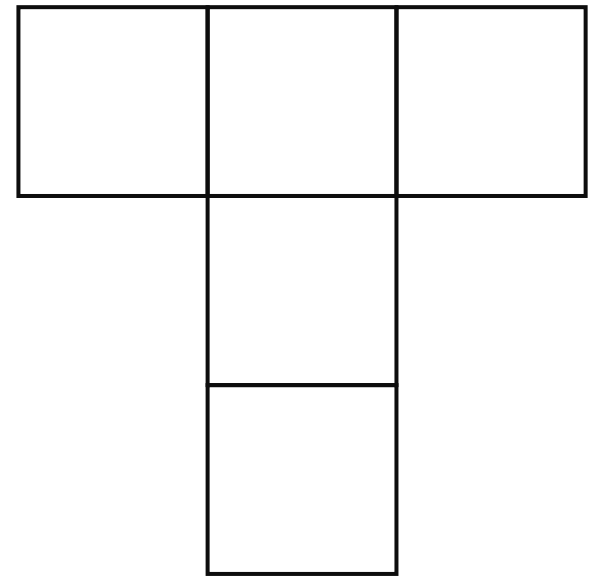

⑦

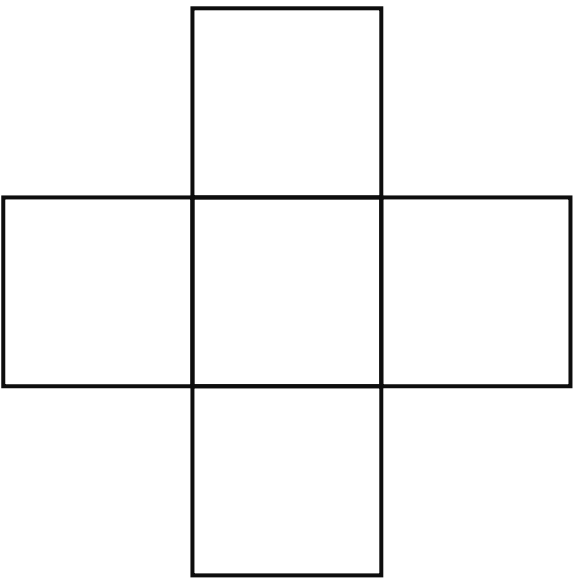

⑧

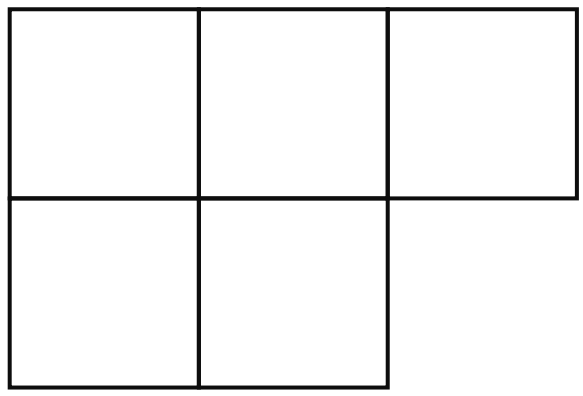

⑨

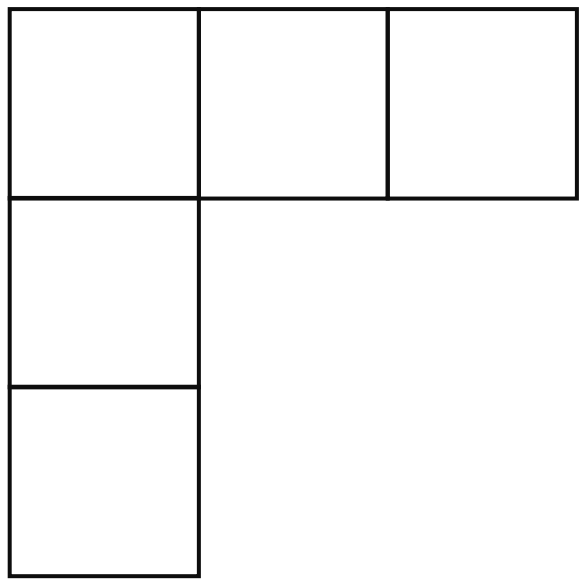

⑩

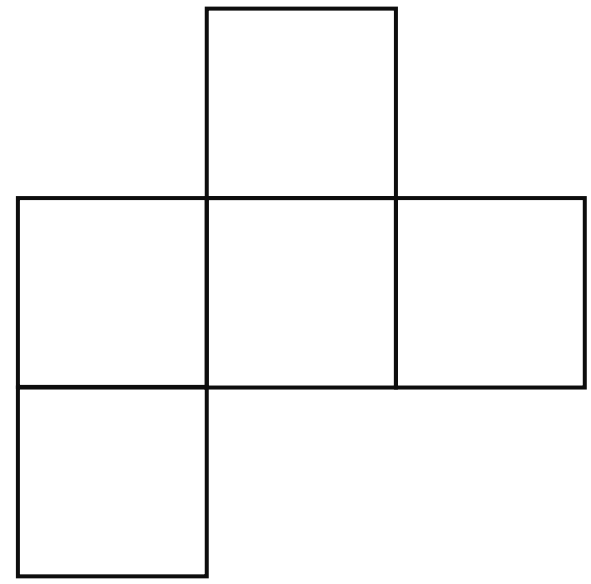

⑪

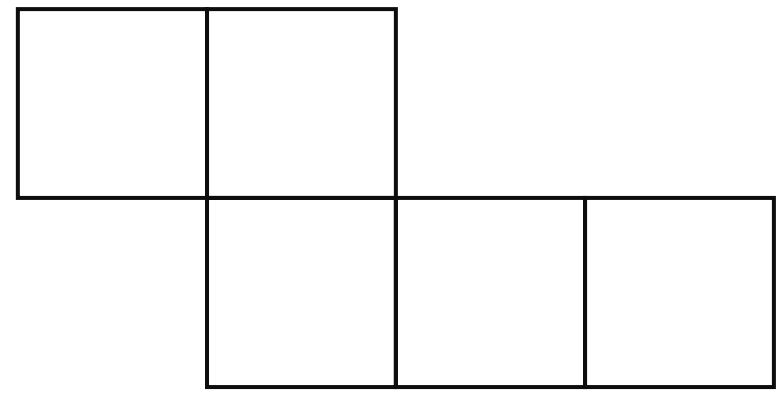

⑫

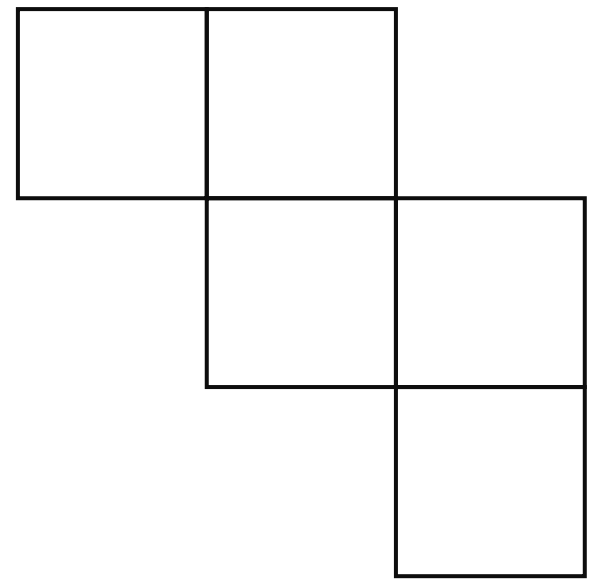